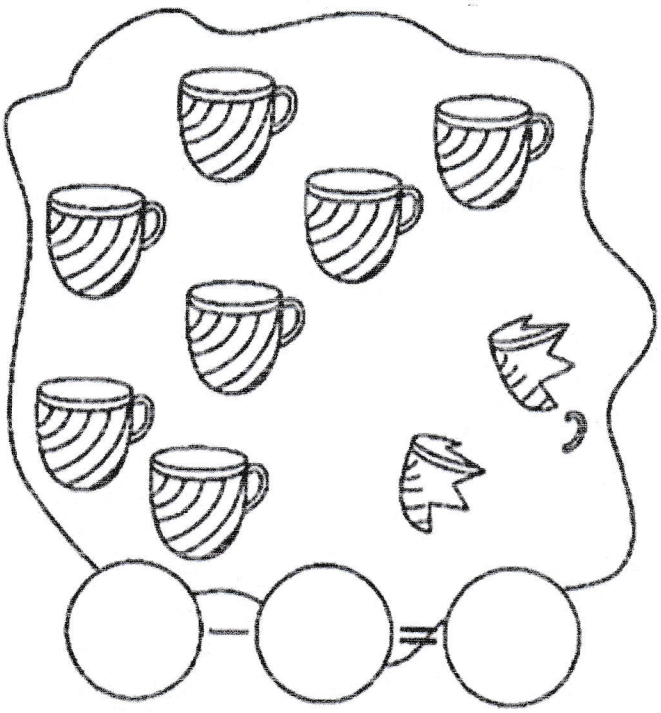

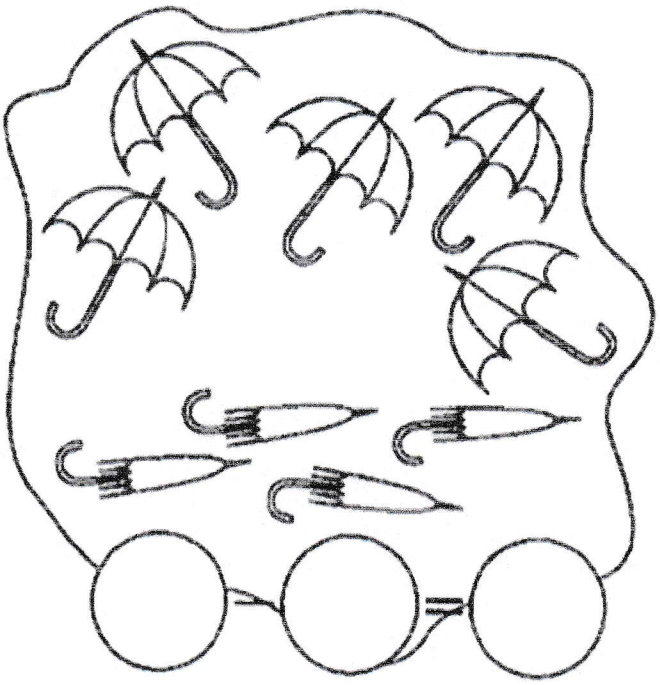

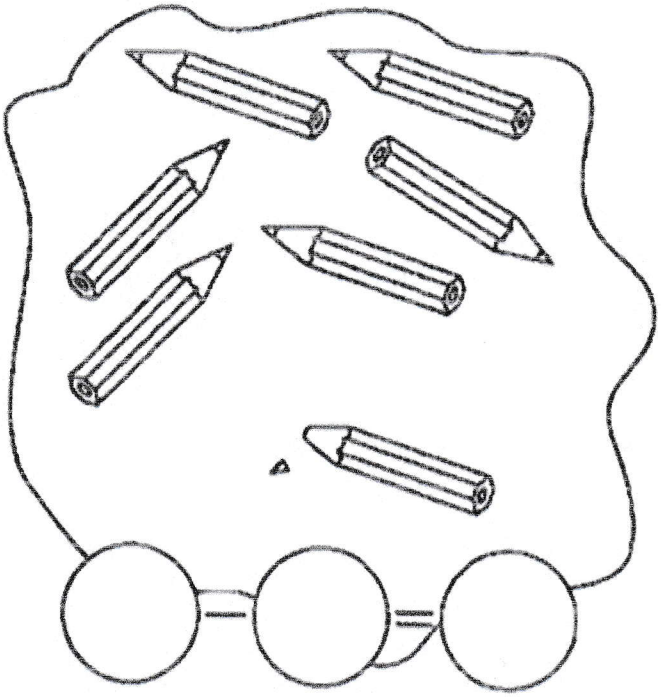

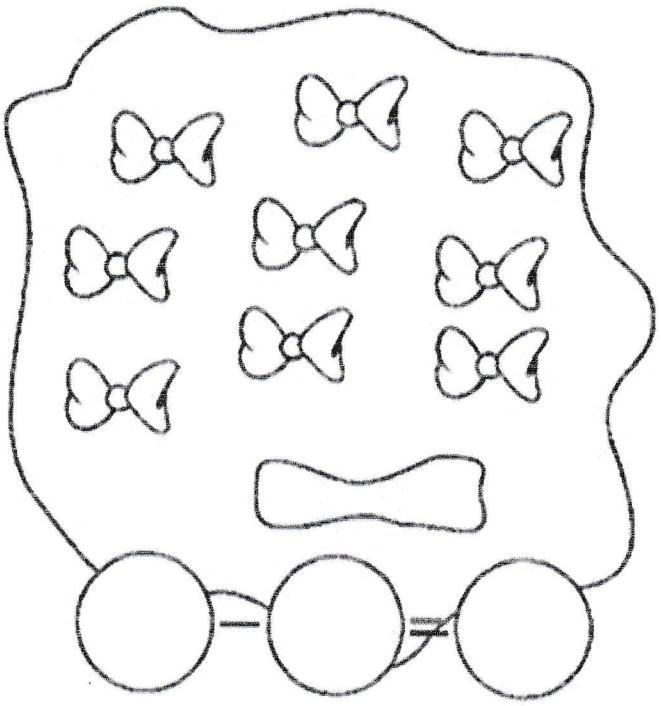

Запиши решения этих примеров.

http://www.liveinternet.ru/users/maknika/

Подбери каждой рукавичке пару.

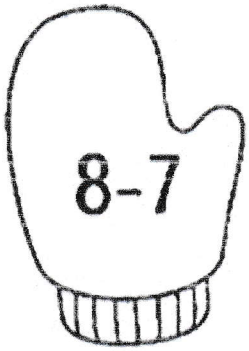

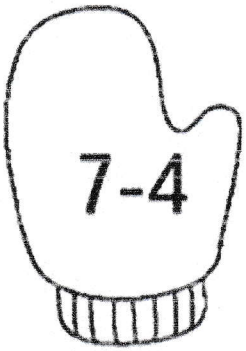

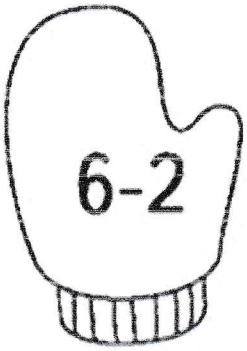

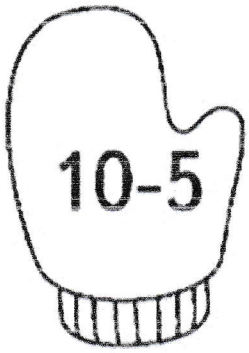

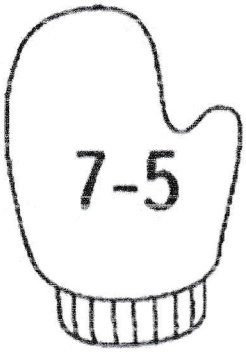

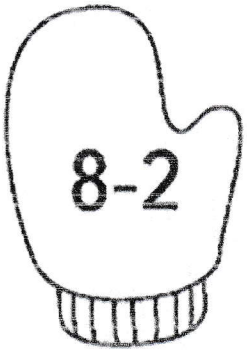

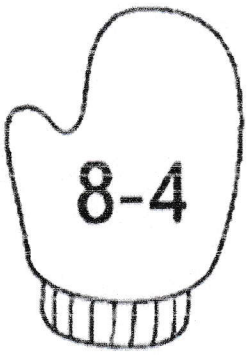

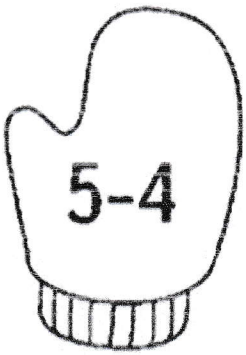

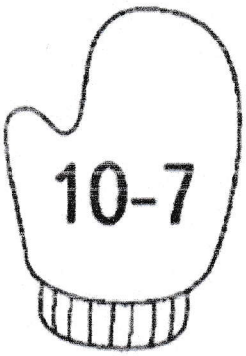

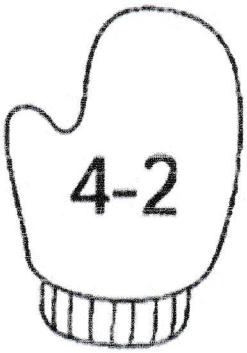

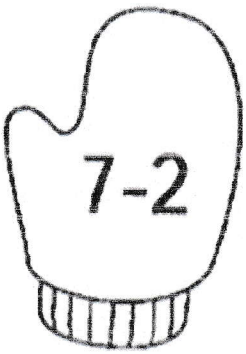

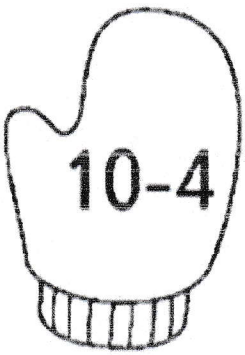

http://www.liveinternet.ru/users/maknika/

Напиши с помощью рисунков решение примеров.

5-3	
8-2	
6-4	
4-3	
9-7	
10-6	
8-4	
7-3	

http://www.liveinternet.ru/users/maknika/

Подбери конькам пары. Найди примеры с одинаковыми ответами.

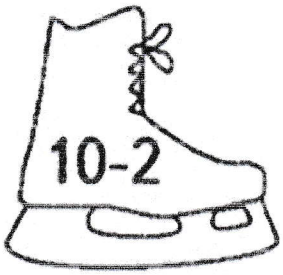

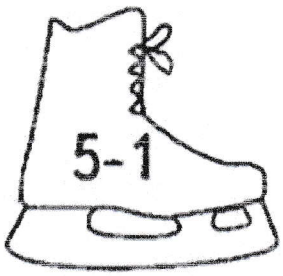

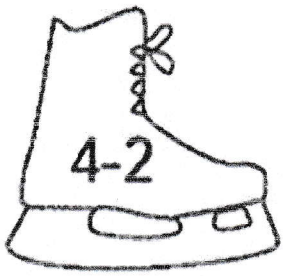

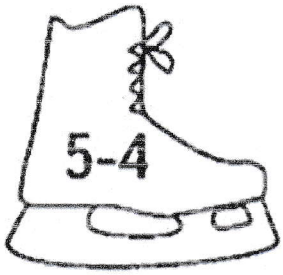

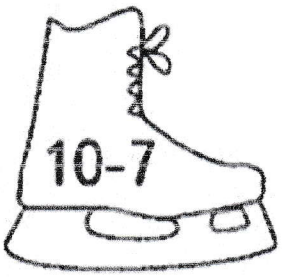

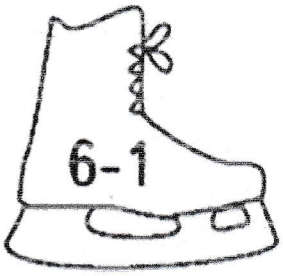

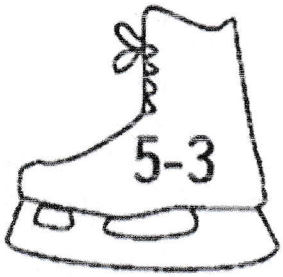

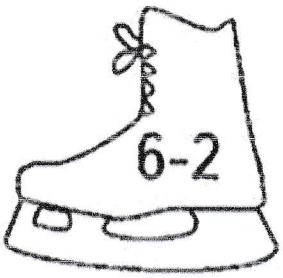

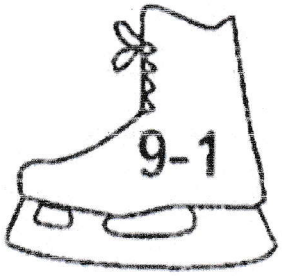

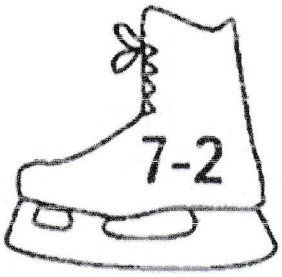

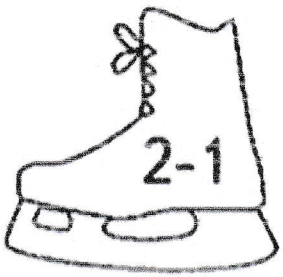

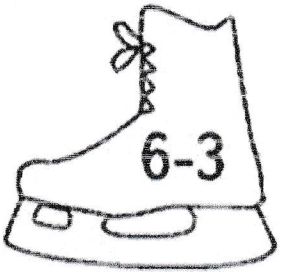

http://www.liveinternet.ru/users/maknika/

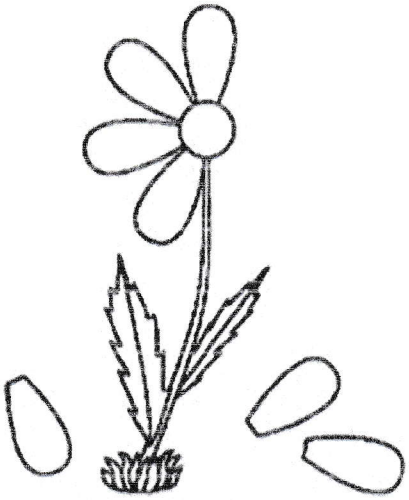

Реши примеры.

7 – 3 = ☐

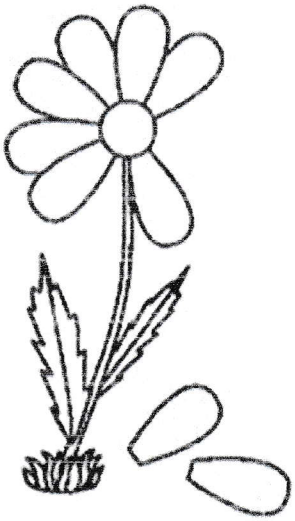

9 – 2 = ☐

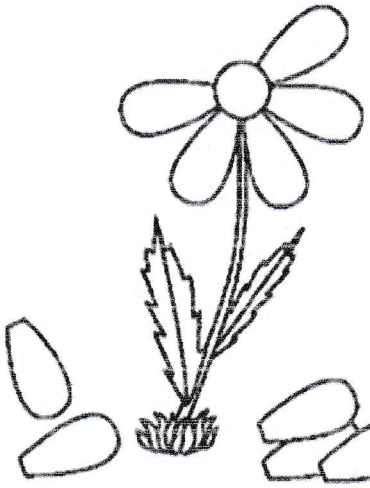

10 – 5 = ☐

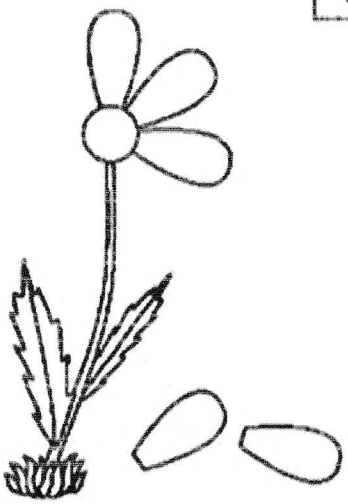

5 – 2 = ☐

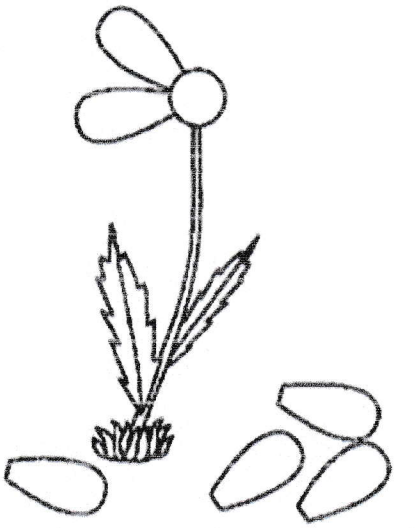

6 – 4 = ☐

http://www.liveinternet.ru/users/maknika/

Сколько овощей? Сколько уже созрело? Сколько осталось зреть на ветках?

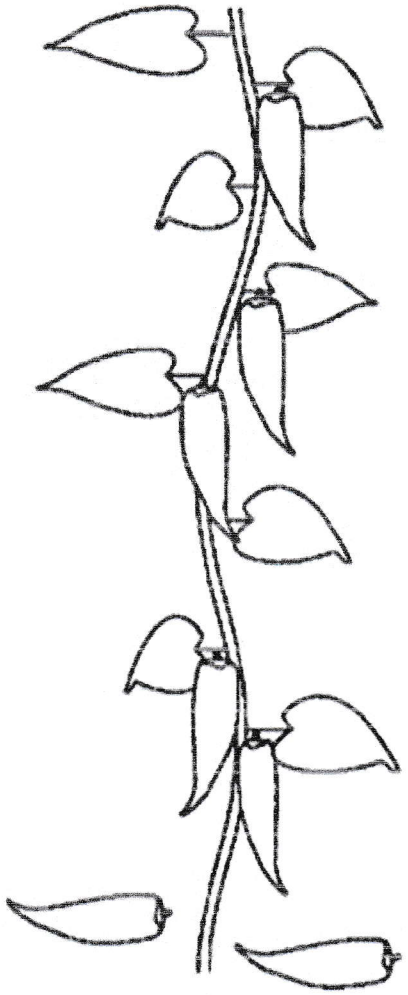

7	–	2	=	

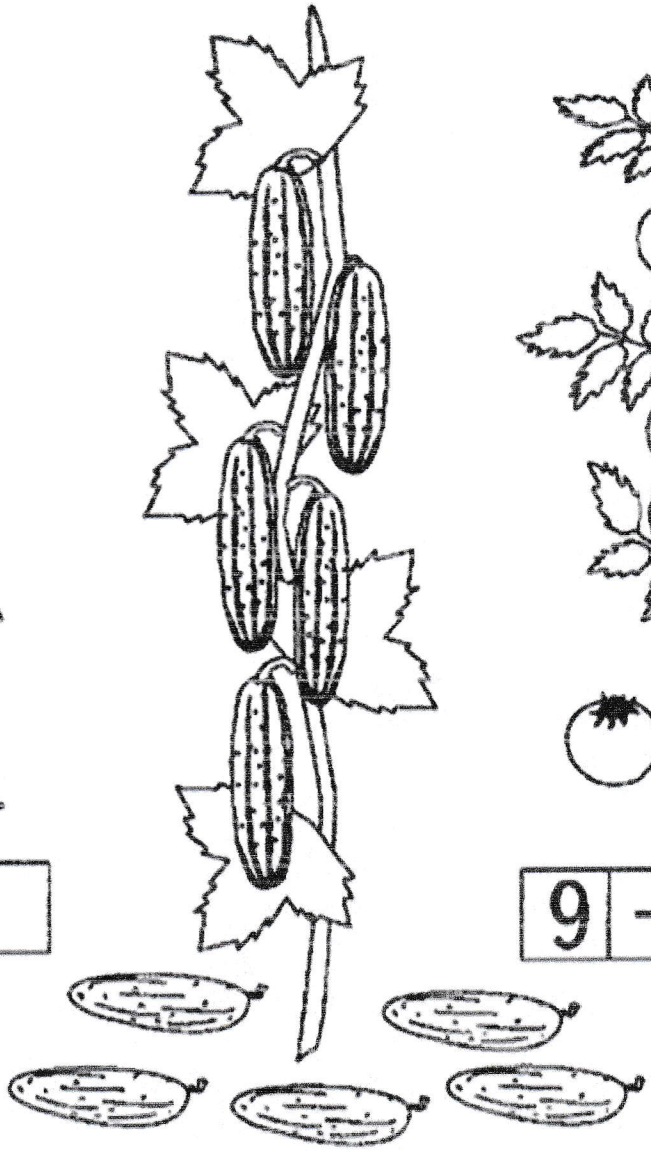

10	–	5	=	

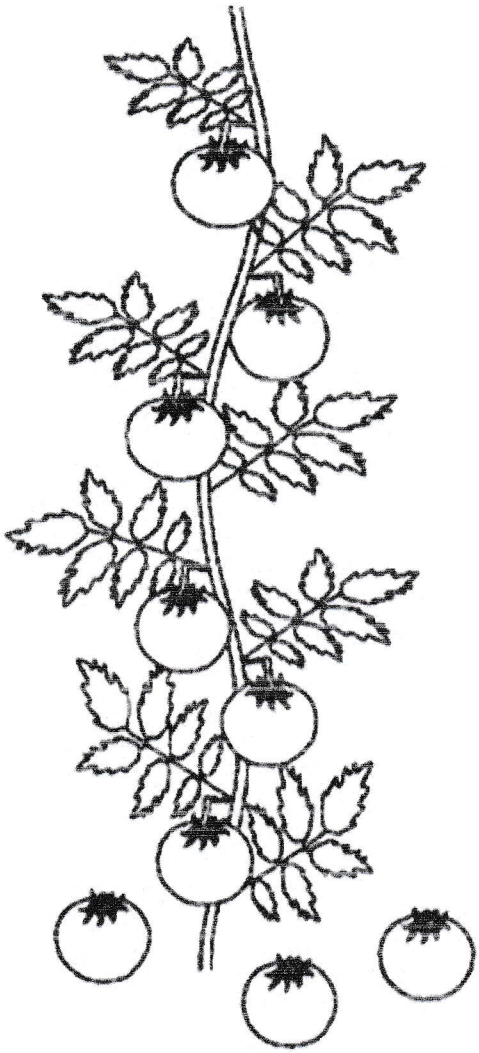

9	–	3	=	

http://www.liveinternet.ru/users/maknika/

Сосчитай предметы и реши примеры. Запиши ответы.

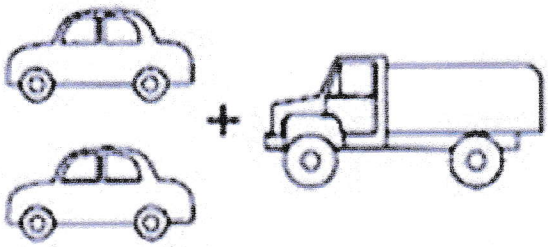

2	+	1	=	

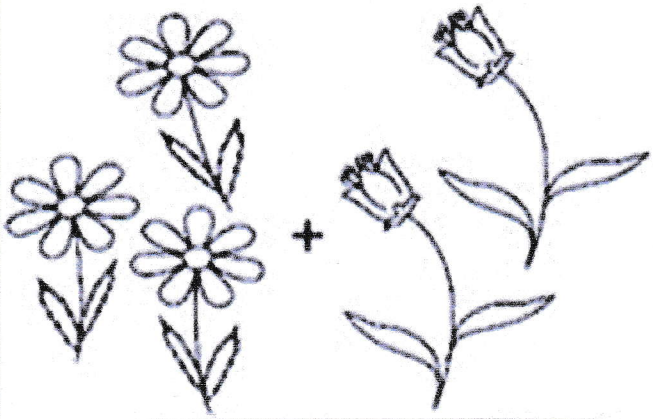

3	+	2	=	

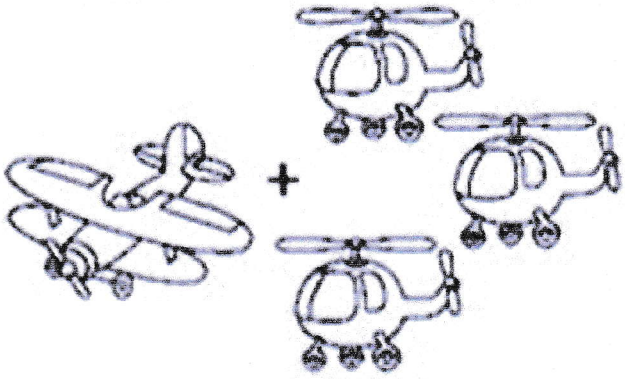

1	+	3	=	

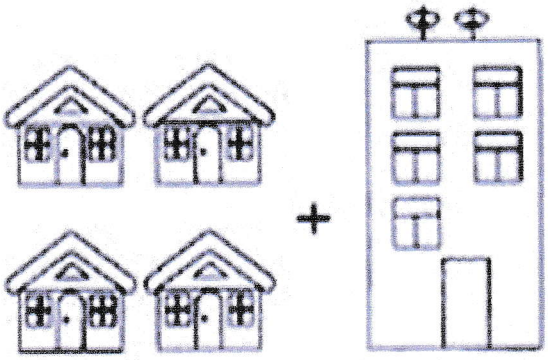

4	+	1	=	

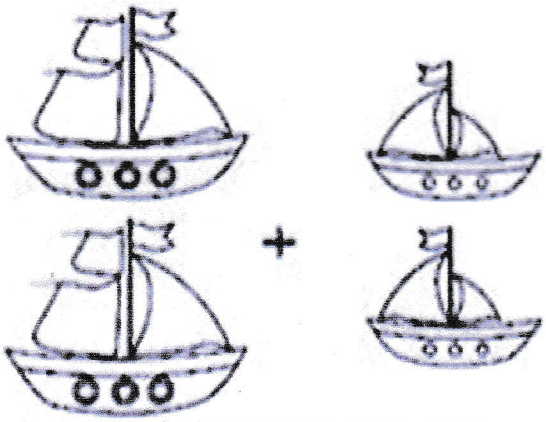

2	+	2	=	

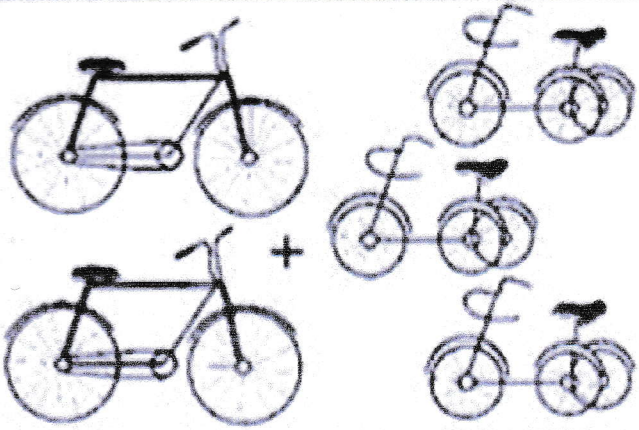

2	+	3	=	

http://www.liveinternet.ru/users/maknika/

Сосчитай предметы на картинках, реши примеры, запиши ответы.

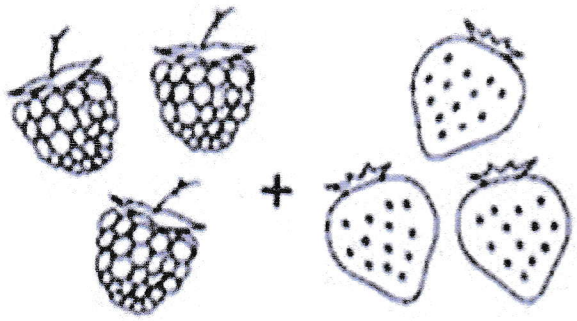

3	+	3	=	

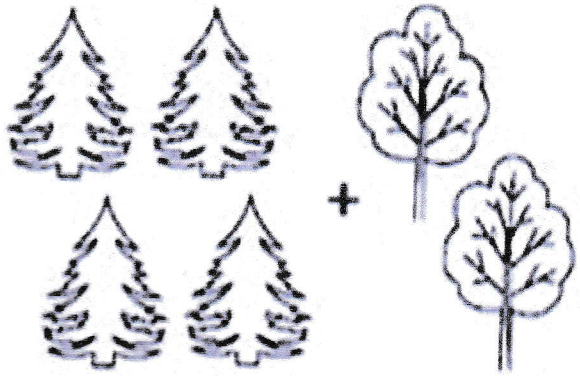

4	+	2	=	

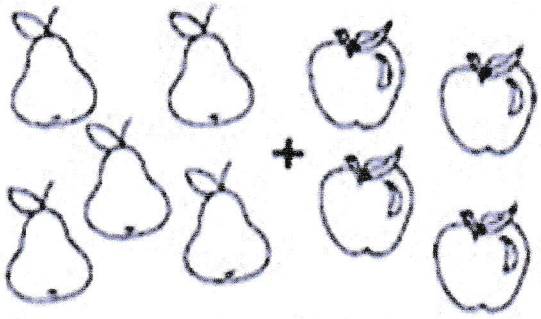

5	+	4	=	

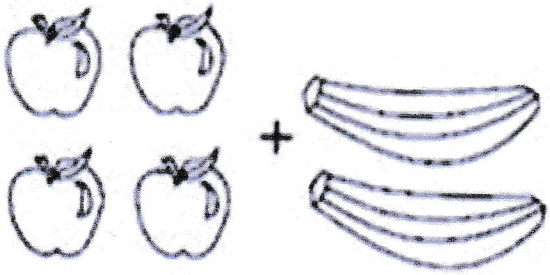

4	+	2	=	

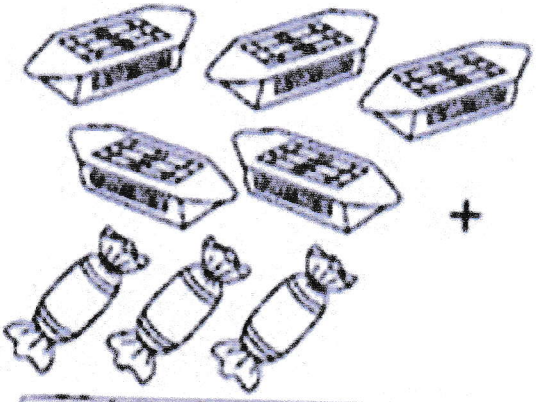

5	+	3	=	

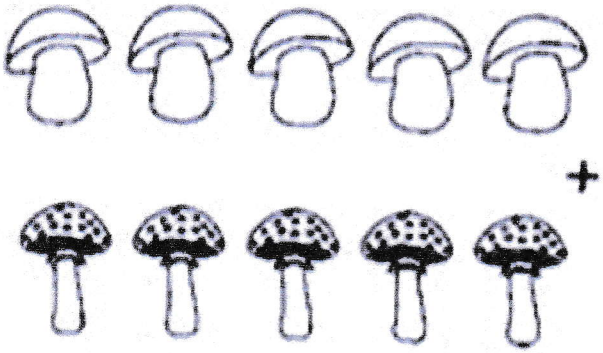

5	+	5	=	

http://www.liveinternet.ru/users/maknika/

Рассмотри картинки. Сосчитай предметы и реши примеры на вычитание.

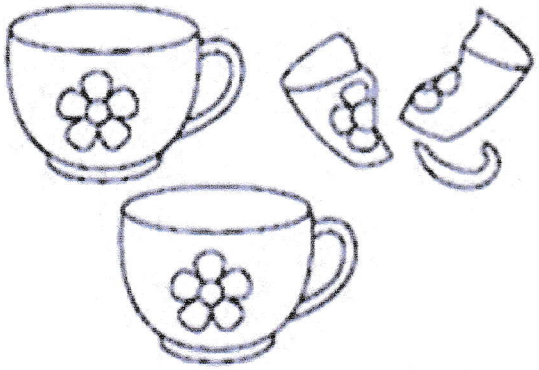

3	–	1	=	

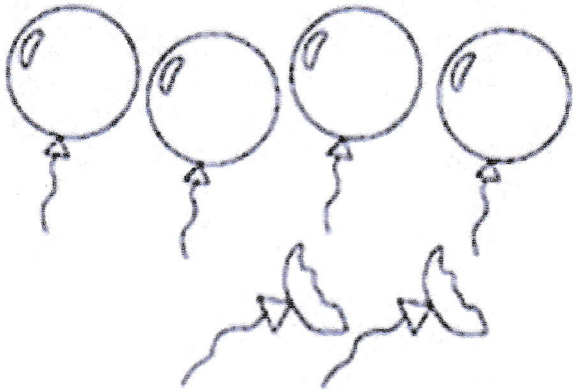

4	–	2	=	

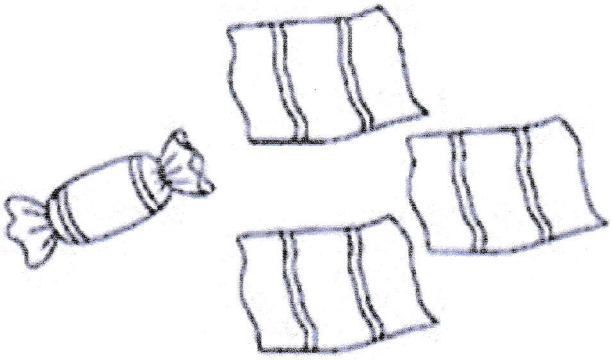

4	+	3	=	

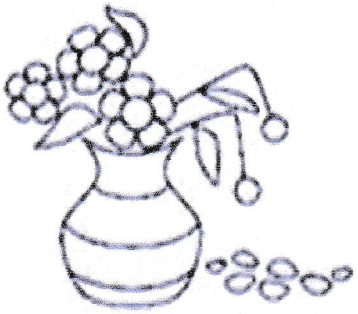

5	–	2	=	

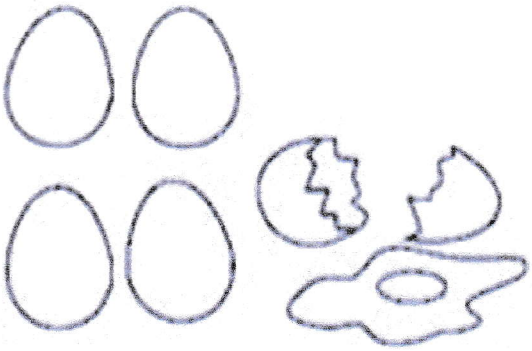

5	–	1	=	

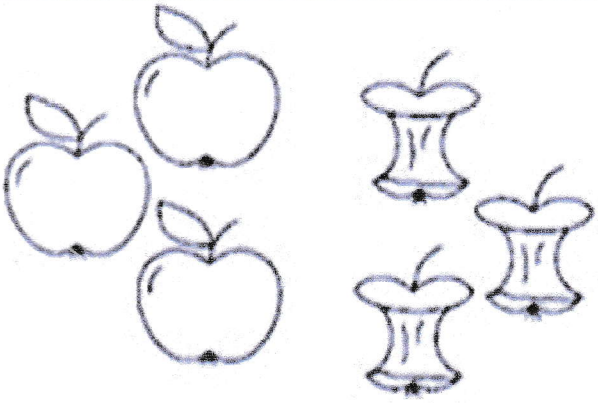

6	–	3	=	

http://www.liveinternet.ru/users/maknika/

Реши примеры на вычитание и впиши полученные ответы.

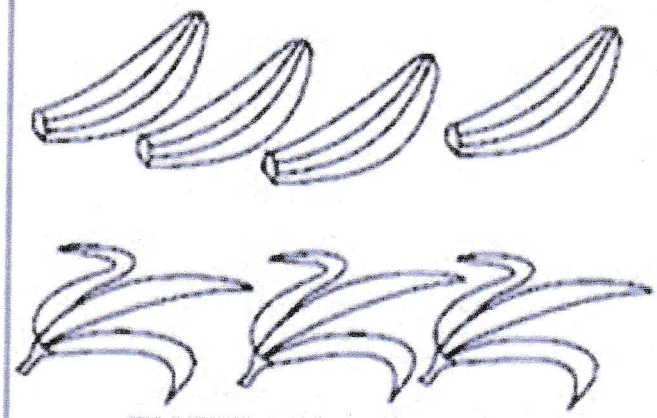

7 – 3 = ☐

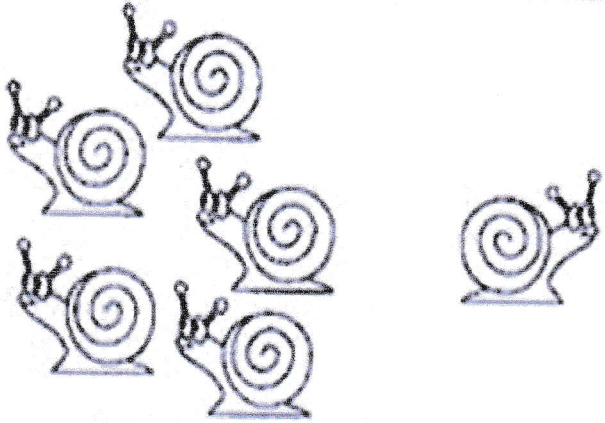

6 – 1 = ☐

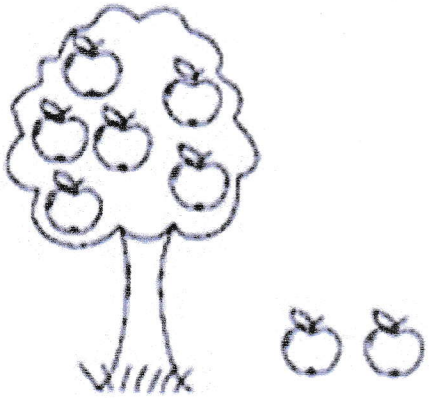

8 – 2 = ☐

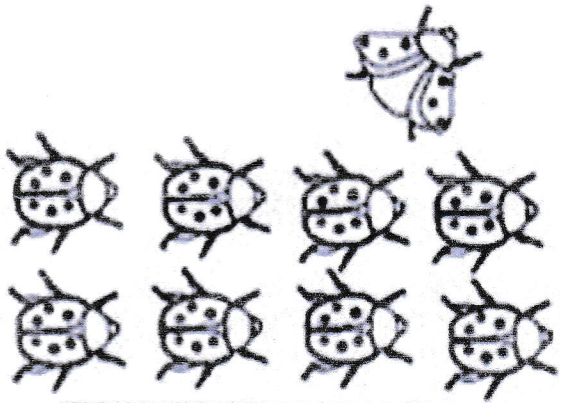

9 – 1 = ☐

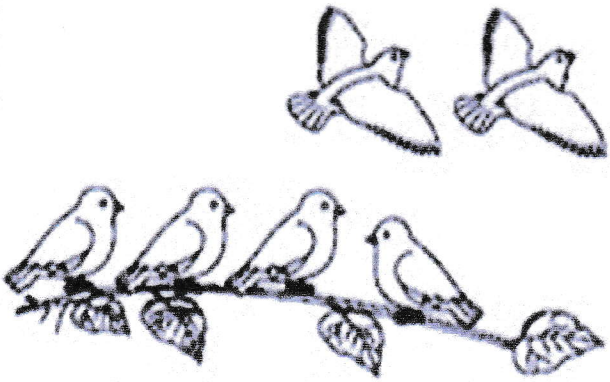

6 – 2 = ☐

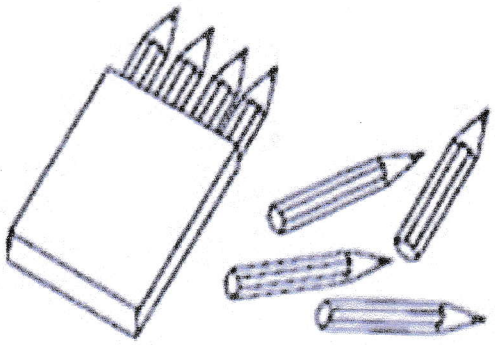

8 – 4 = ☐

http://www.liveinternet.ru/users/maknika/

Впиши нужные цифры в клетки и реши примеры.

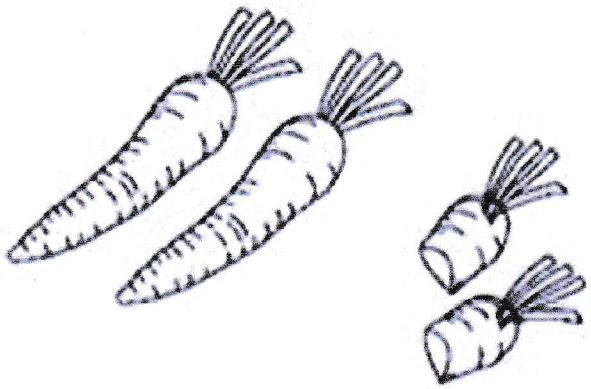

	–		=	

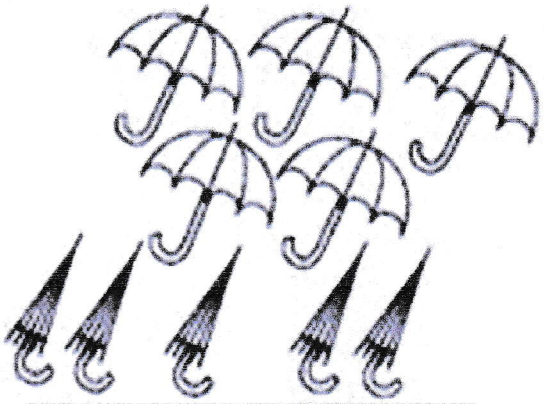

	–		=	

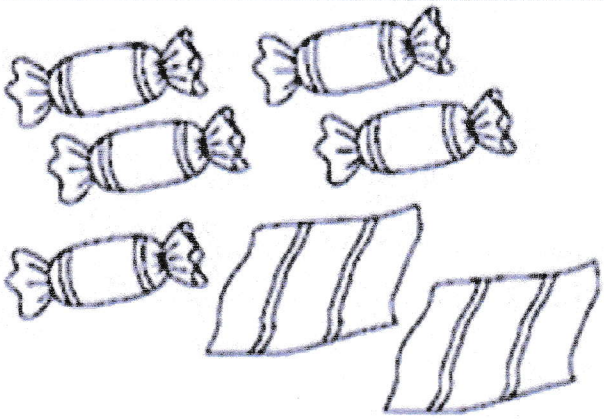

	–		=	

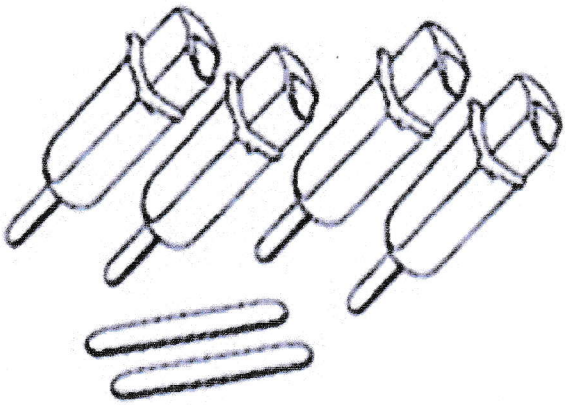

	–		=	

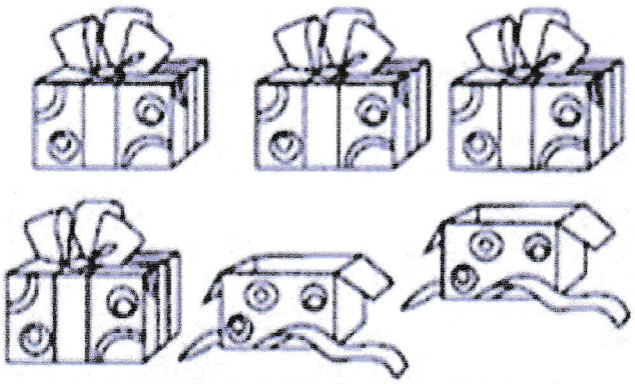

	–		=	

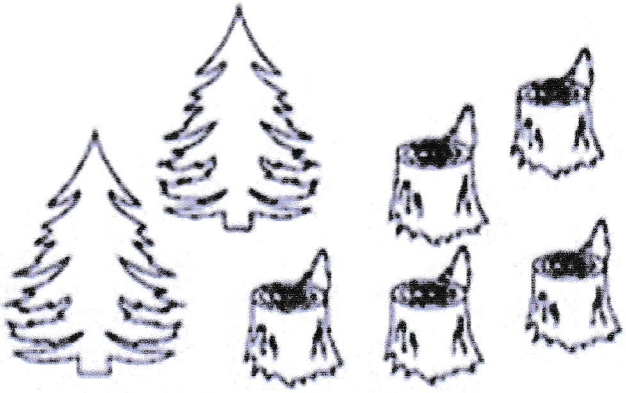

	–		=	

http://www.liveinternet.ru/users/maknika/

Реши задачи на сложение.

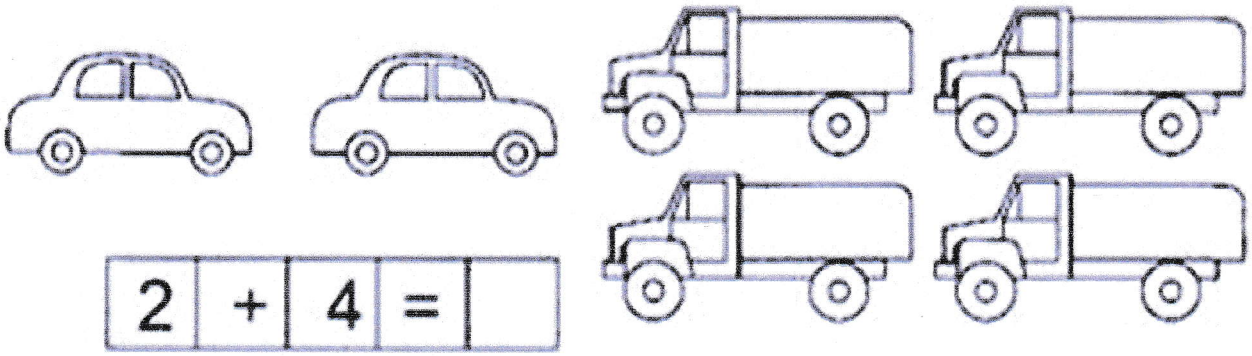

У Вовы было две легковые и четыре грузовые машинки. Сколько всего машинок у Вовы?

2	+	4	=	

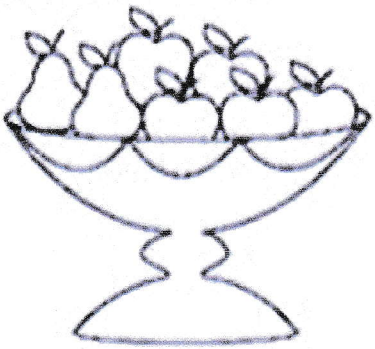

В вазе лежало пять яблок и две груши. Сколько всего фруктов лежало в вазе?

5	+	2	=	

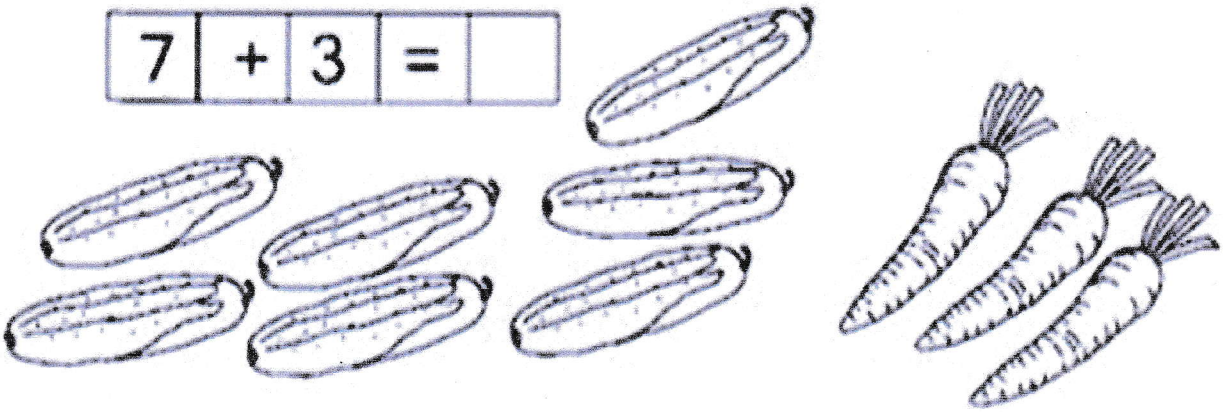

Таня сорвала семь огурцов, а Ирина - три морковки. Сколько всего овощей у девочек?

7	+	3	=	

http://www.liveinternet.ru/users/maknika/

Реши задачи на сложение.

В гости к Коле пришли три мальчика и две девочки. Сколько всего гостей у Коли?

3	+	2	=	

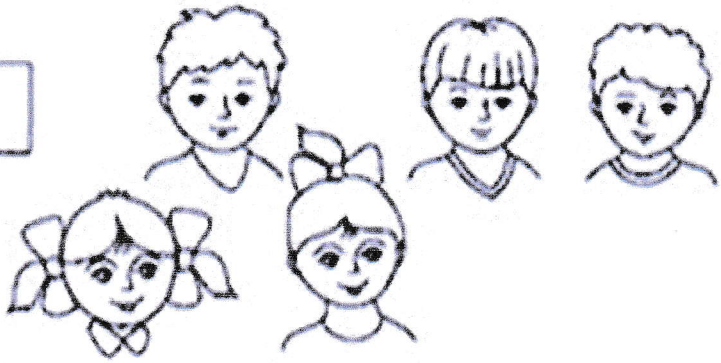

У Мурки четыре чёрных котёнка и три белых. Сколько всего котят у Мурки?

4	+	3	=	

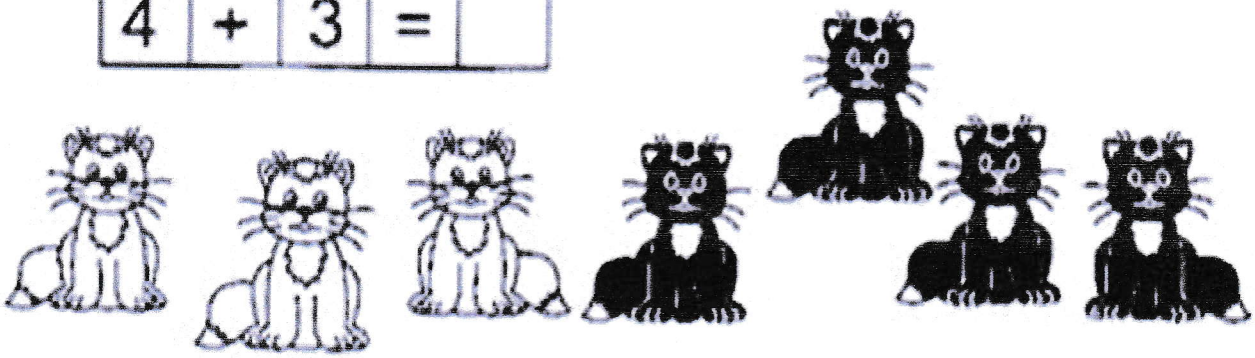

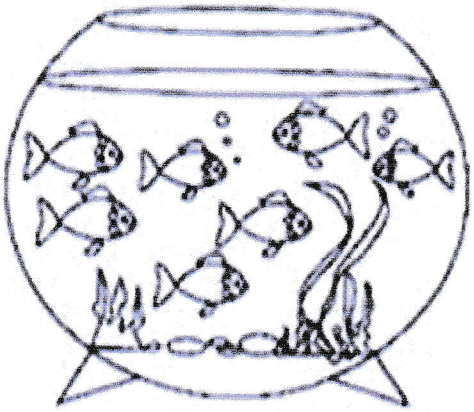

В аквариуме плавали пять рыбок, к ним пустили ещё двух. Сколько рыбок стало в аквариуме?

5	+	2	=	

http://www.liveinternet.ru/users/maknika/

Реши задачи на вычитание и запиши решение.

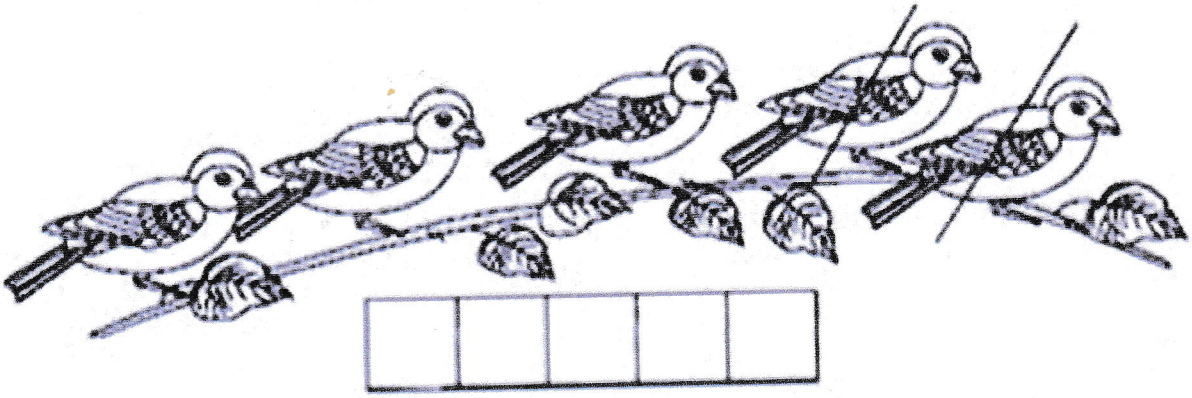

На ветке сидели пять птиц. Две птицы улетели. Сколько птиц осталось на ветке?

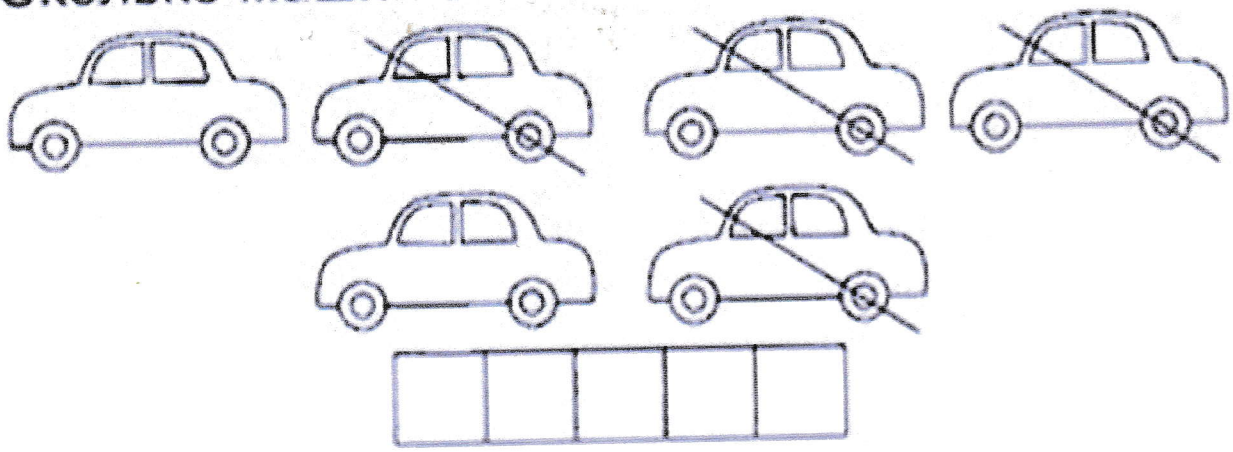

В гараже стояли шесть машин. Четыре уехали. Сколько машин осталось?

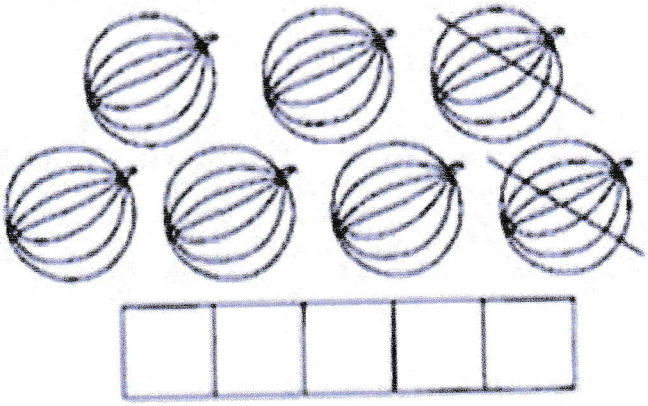

Папа купил семь арбузов. Два арбуза съели. Сколько арбузов осталось?

http://www.liveinternet.ru/users/maknika/

Реши задачи на вычитание и запиши решения.

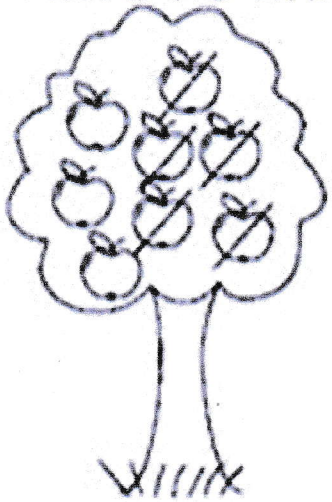

На яблоне росло восемь яблок. Пять из них сорвали. Сколько осталось?

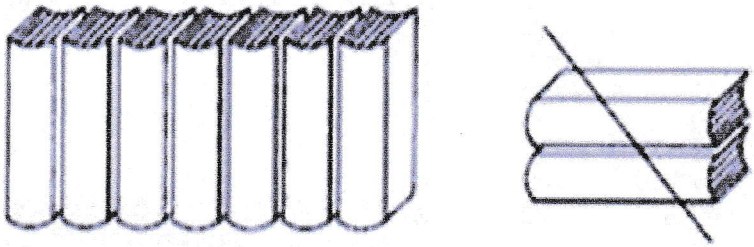

На полке стояло девять книг. Рома взял две книги. Сколько книг осталось на полке?

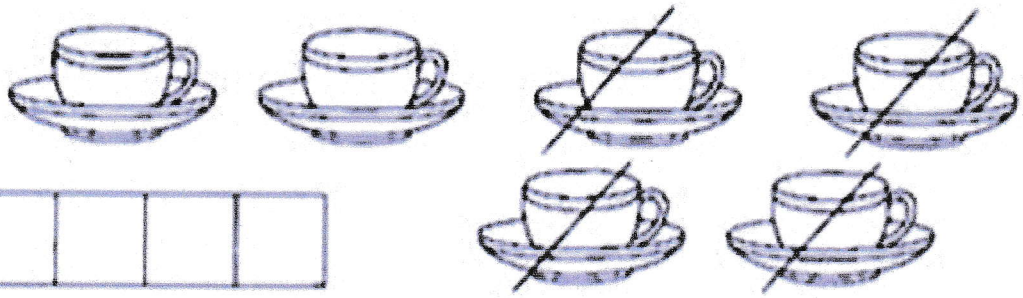

На столе стояли шесть чашек. Четыре чашки мама убрала. Сколько чашек осталось на столе?

http://www.liveinternet.ru/users/maknika/

Рассмотри картинки. Впиши числа и реши задачи.

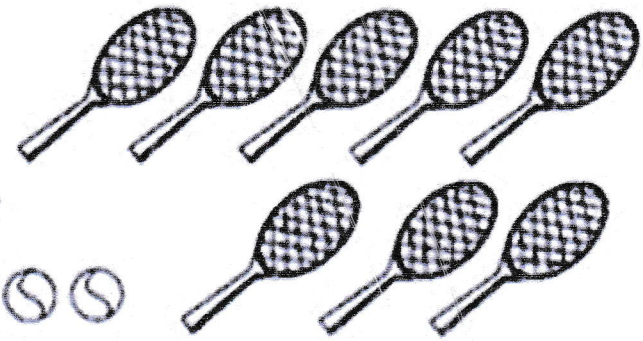

Ракеток - ☐

Мячиков на 4 меньше.

Сколько мячиков?

☐☐☐☐☐

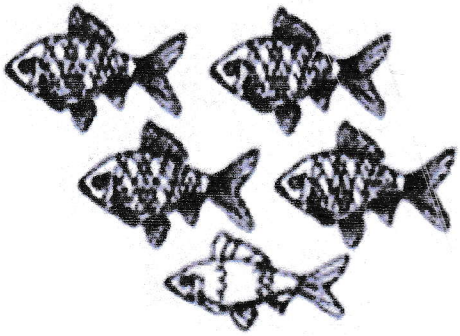

Карасей - ☐ штук.

Ершей на 3 меньше.

Сколько ершей?

☐☐☐☐☐

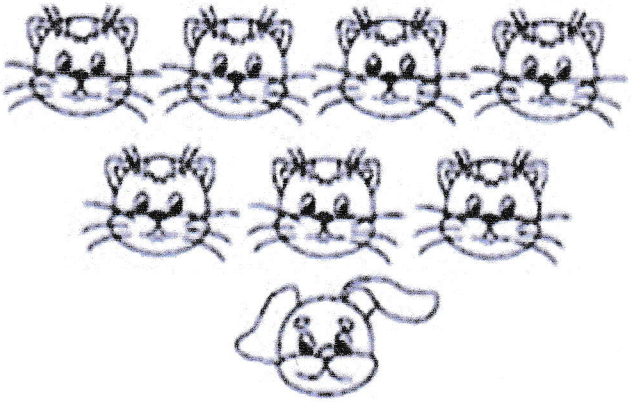

Кошек - ☐

Собак на 6 меньше.

Сколько собак?

☐☐☐☐☐

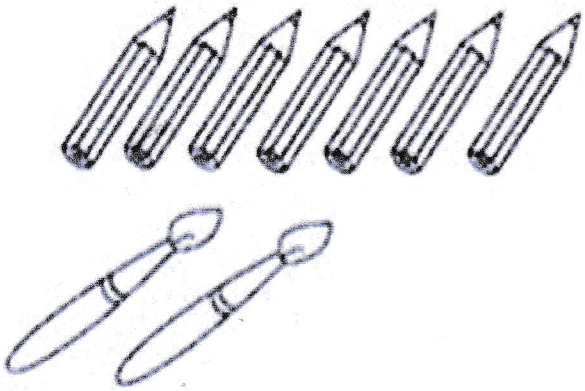

Карандашей - ☐

Кисточек на 5 меньше.

Сколько кисточек?

☐☐☐☐☐

http://www.liveinternet.ru/users/maknika/